☆挑戦状☆（算数解答編⑨）

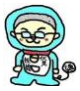 ←ノーマル 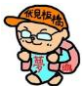 ←遠足 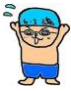 ←プール 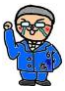 ←卒業 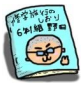 ←しおり

① タテ４マス，ヨコ４マスならんだ１６マスの正方形があります。
タテの列，ヨコの列，ナナメの列に同じ『のだエモン』が入らないようにあいているマスに 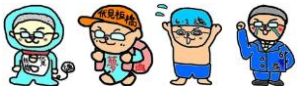 を入れましょう。

（1）こたえ

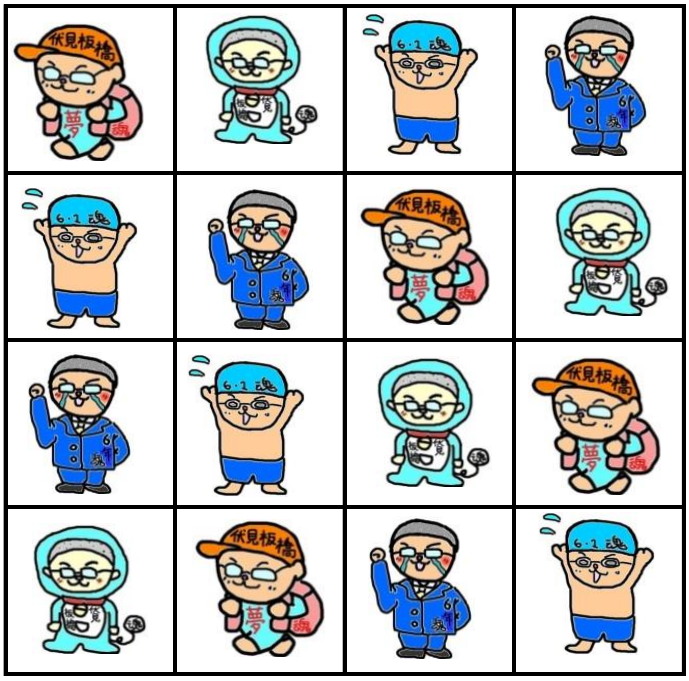

（2）こたえ

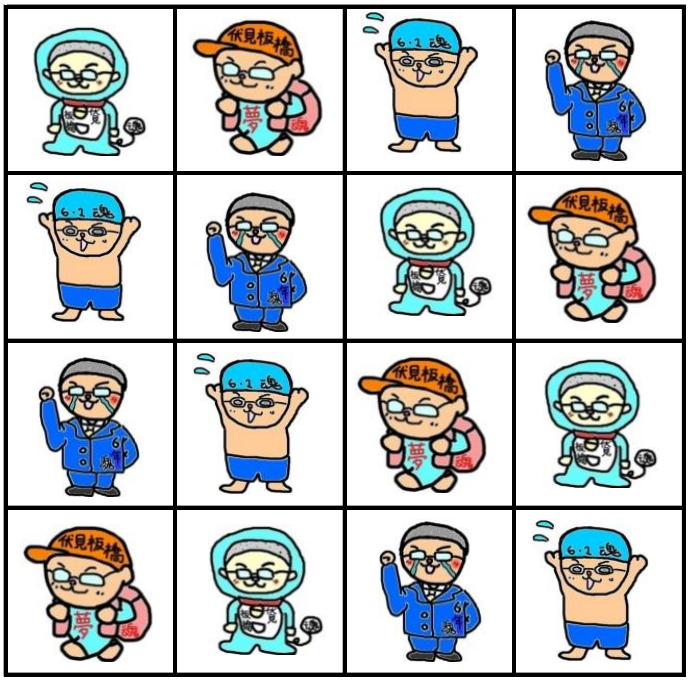

② タテ５マス，ヨコ５マスならんだ２５マスの正方形があります。
タテの列，ヨコの列，ナナメの列に同じ『のだエモン』が入らないようにあいているマスに 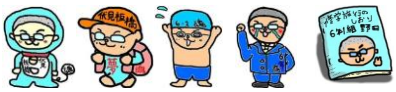 を入れましょう。

こたえ

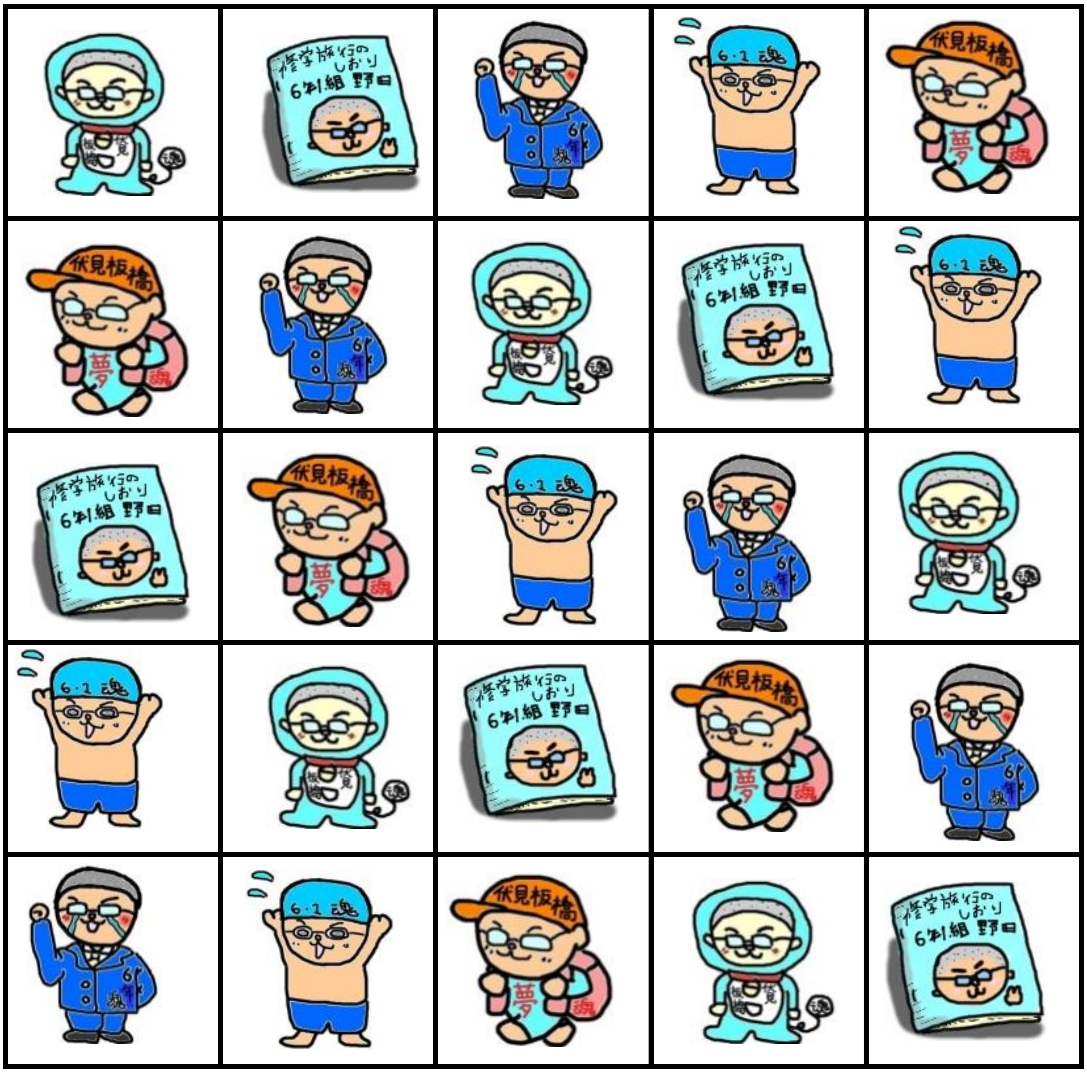

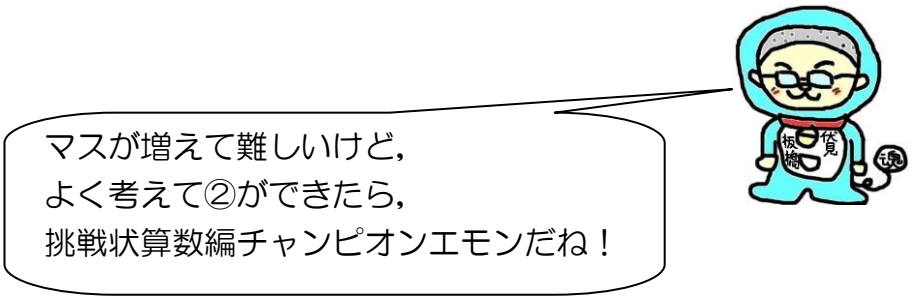