～　Number chart　～　　5・6年生向け

Name

One	Two	Three	Four	Five
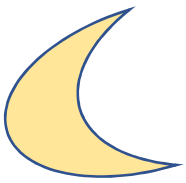	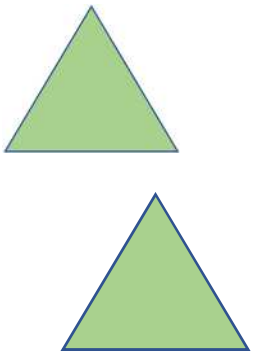		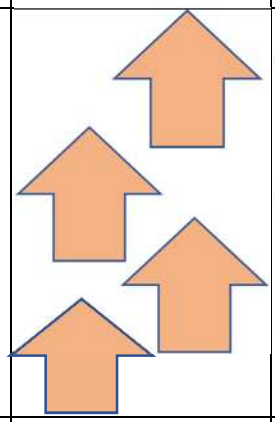	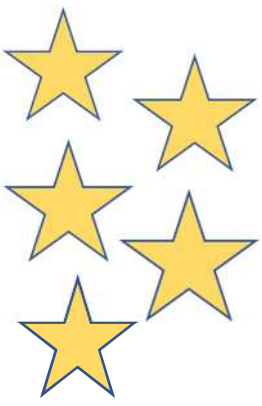
Six	**Seven**	**Eight**	**Nine**	**Ten**
	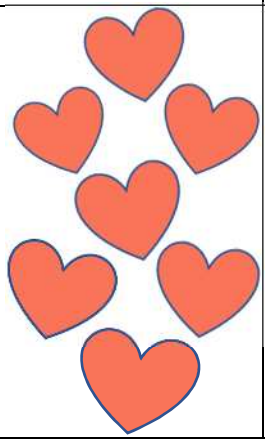		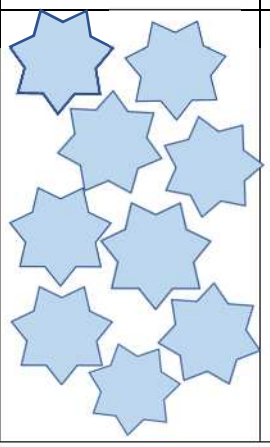	

今日は数の学習です。

上の表はまだ完成していません。

あいている部分に絵をかいてみましょう！

次は、たくさんのフルーツが木になっています。

いくつあるか数えてみましょう。

答えは数字(1,2,3, , ,　)ではなく

アルファベットでかいてみよう。

(1)

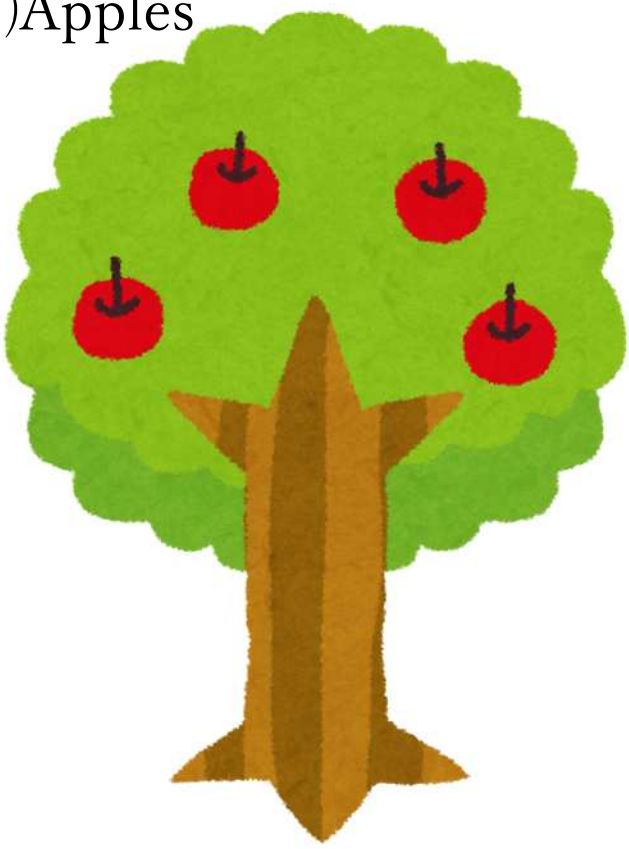

Apples

(2)

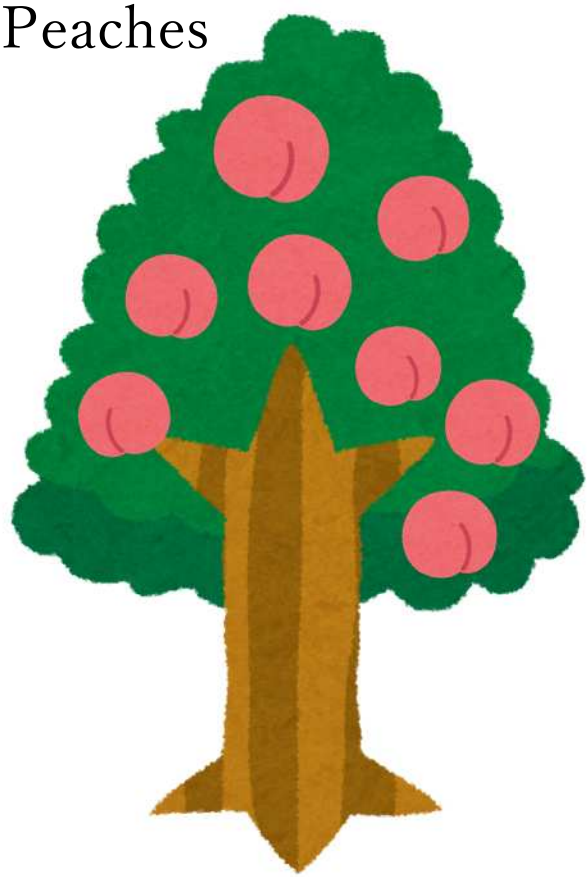

Peaches

(3)

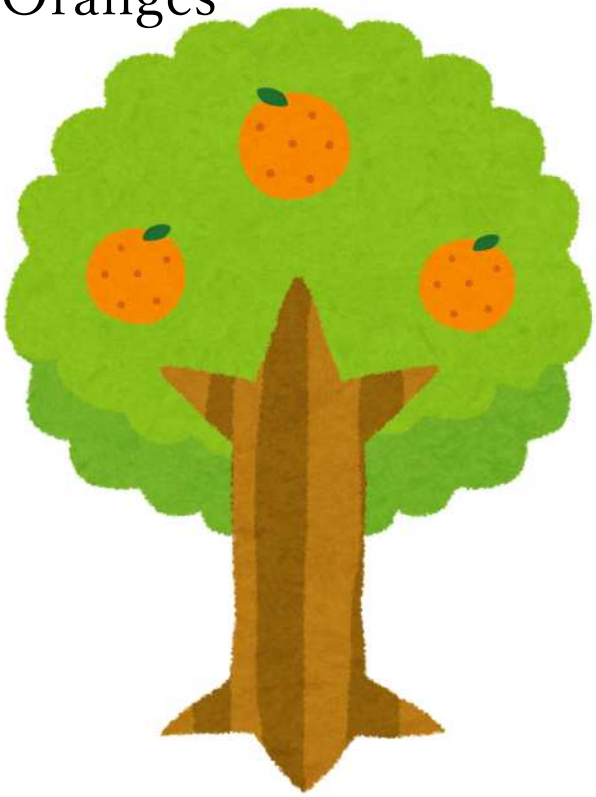

Oranges

(4)

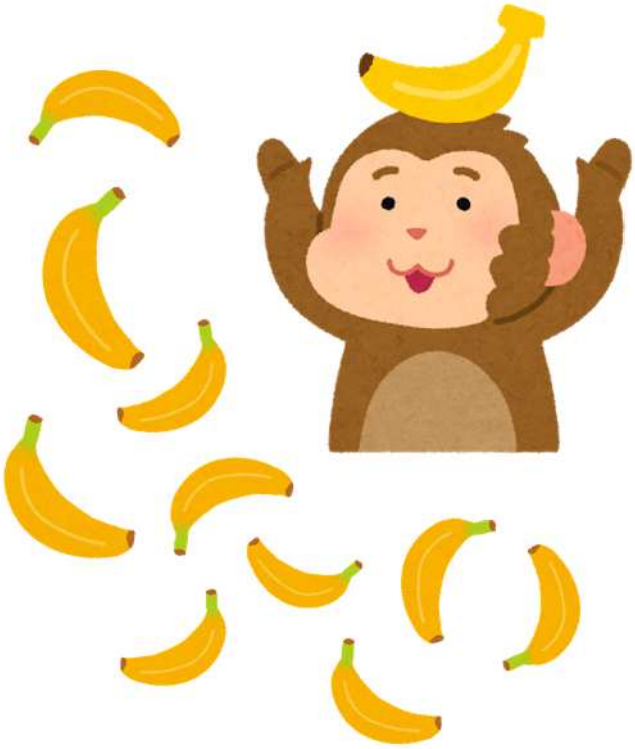

Bananas

あれ？おさるさんはバナナを何個持っていますか？

10 より大きい数は上の表にはありませんね。

次は 10 より大きい数を学習します。

楽しみにしていてください。